PROF. COMAN MARIANA
C.N "FERDINAND I" BACĂU

Numele si prenumele..... Data.....

FIȘĂ DE LUCRU

Geografie fizică generală, clasa a IX, sem II

I.

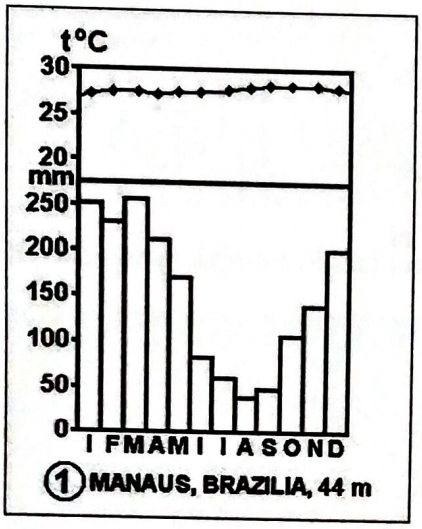

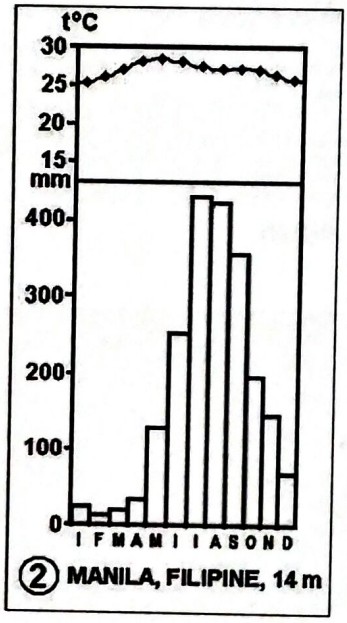

Comparaţi diagramele climatice de mai jos şi 20 puncte

analizaţi următoarele tipuri de climă:

a. Manaus, Brazilia: anotimp ploios/anotimp secetos; temperatura medie anuală, precipitaţiile medii anuale, vânturile permanente, curenţii oceanici care inflenţează clima
b. Manila Filipine: anotimp ploios/anotimp secetos; temperatura medie anuală, precipitaţiile medii anuale, vânturile permanente, curenţii oceanici care inflenţează clima

II.

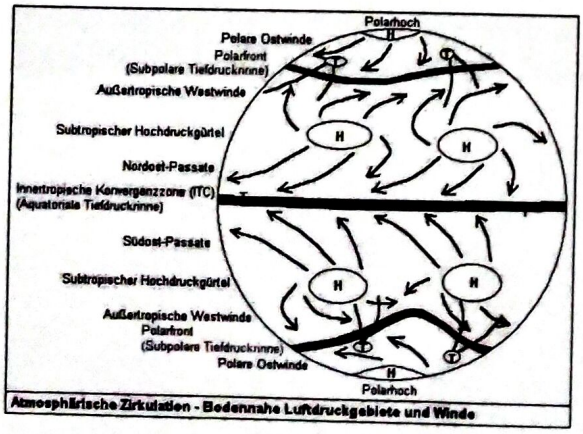

Analizaţi pe harta de mai jos vânturile permanente: 15 puncte

II.

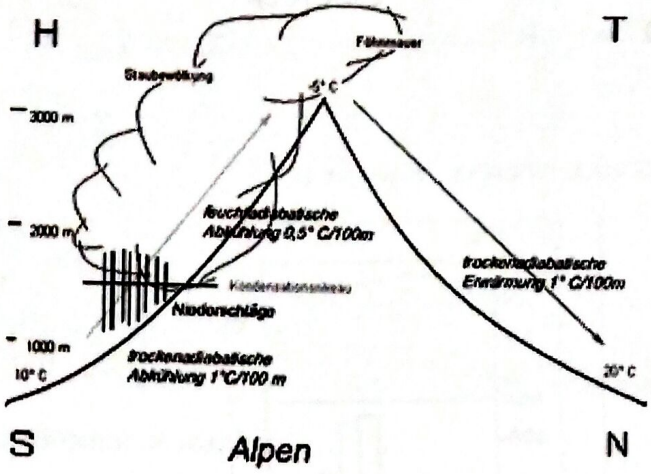

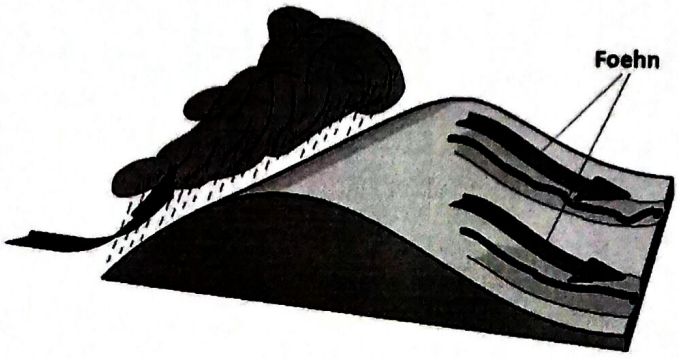

Analizaţi desenele de mai jos 10 puncte

Formarea vânturilor locale periodice

IV.

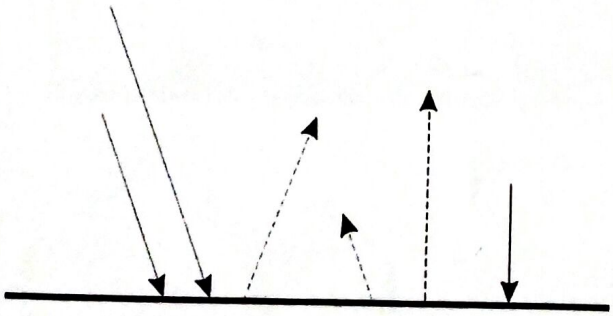

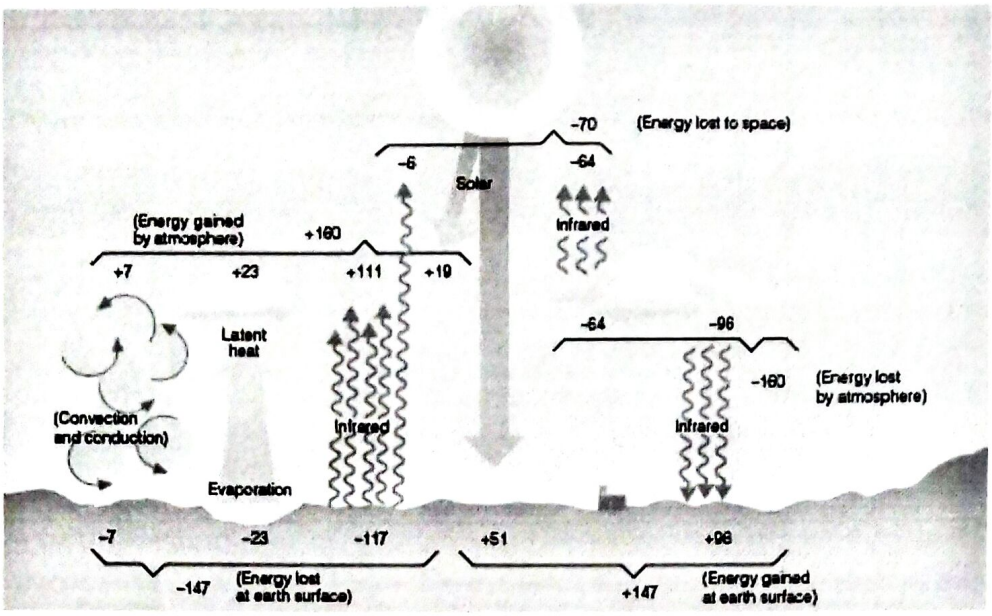

Analizaţi bilanţul radiativ. 25 puncte

V.

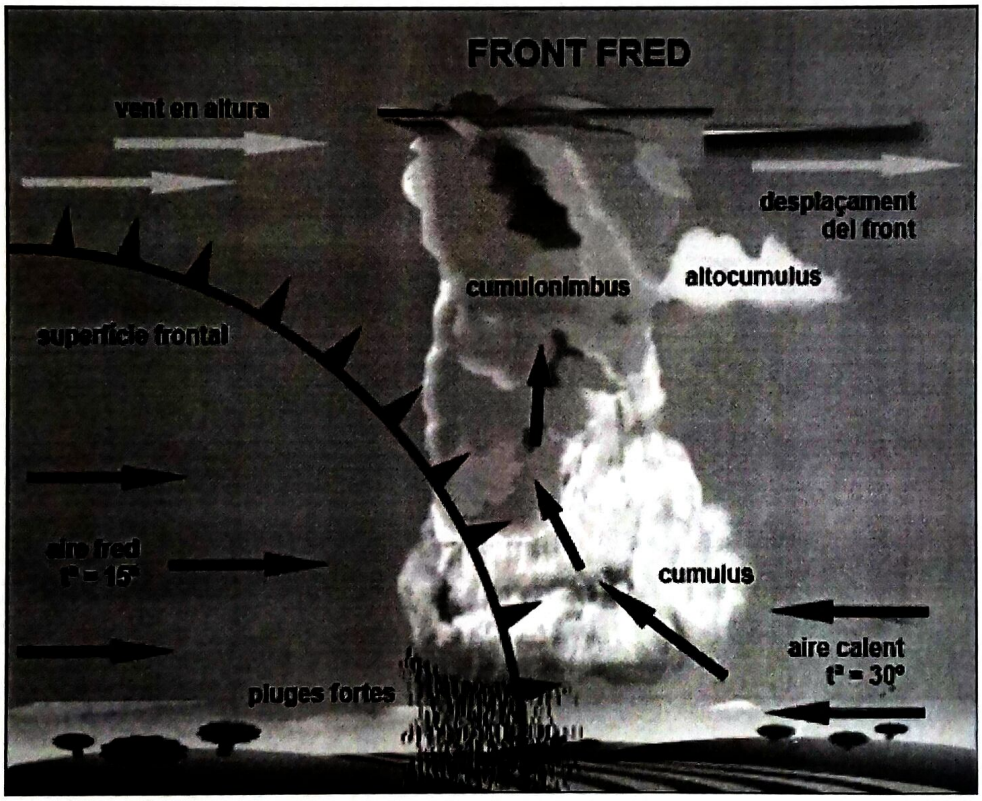

Interpretaţi desenul de mai jos: 20 puncte